Név: .....

1.

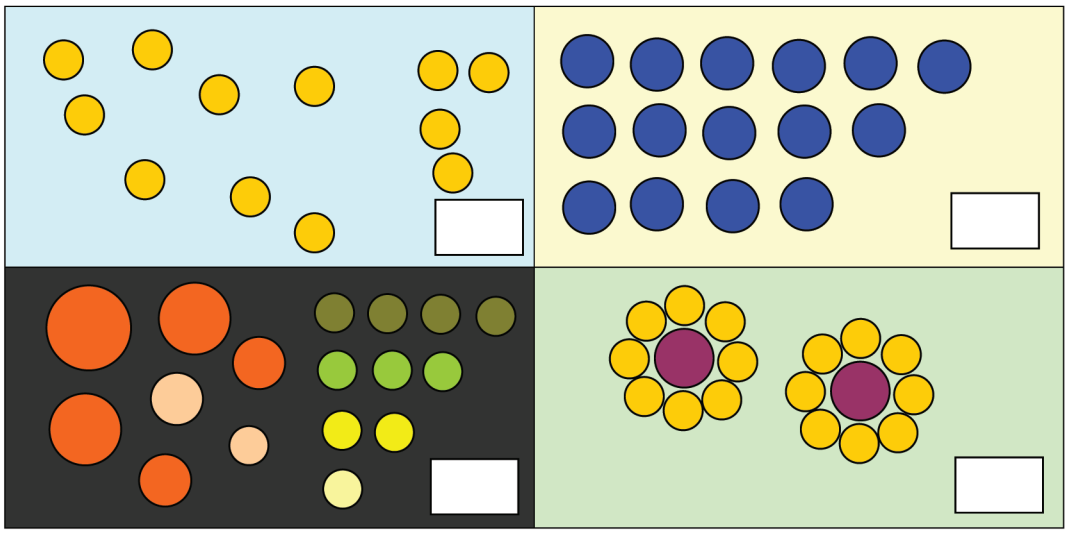

Melyik képen hány pötty van? Írd mellé a számtáblára!

2.

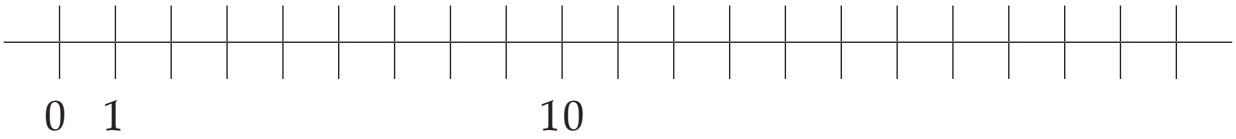

Jelöld pöttyel a fenti négy szám helyét ezen a számvonalon:

3.

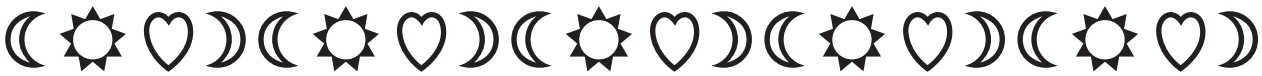

Színezd ki pirossal azt a rajzot, amelyik a sor elejétől a hetedik! Sárgával színezd a negyediket! Narancssárga legyen a tizennegyedik! És zöldre színezd a sor végétől számított tizenkettediket!

4. Írd le a következő számok szomszédjait! Ügyelj a jelekre!

___ < 5 < ___

___ < 15 < ___

___ < 9 < ___

___ < 12 < ___

5.

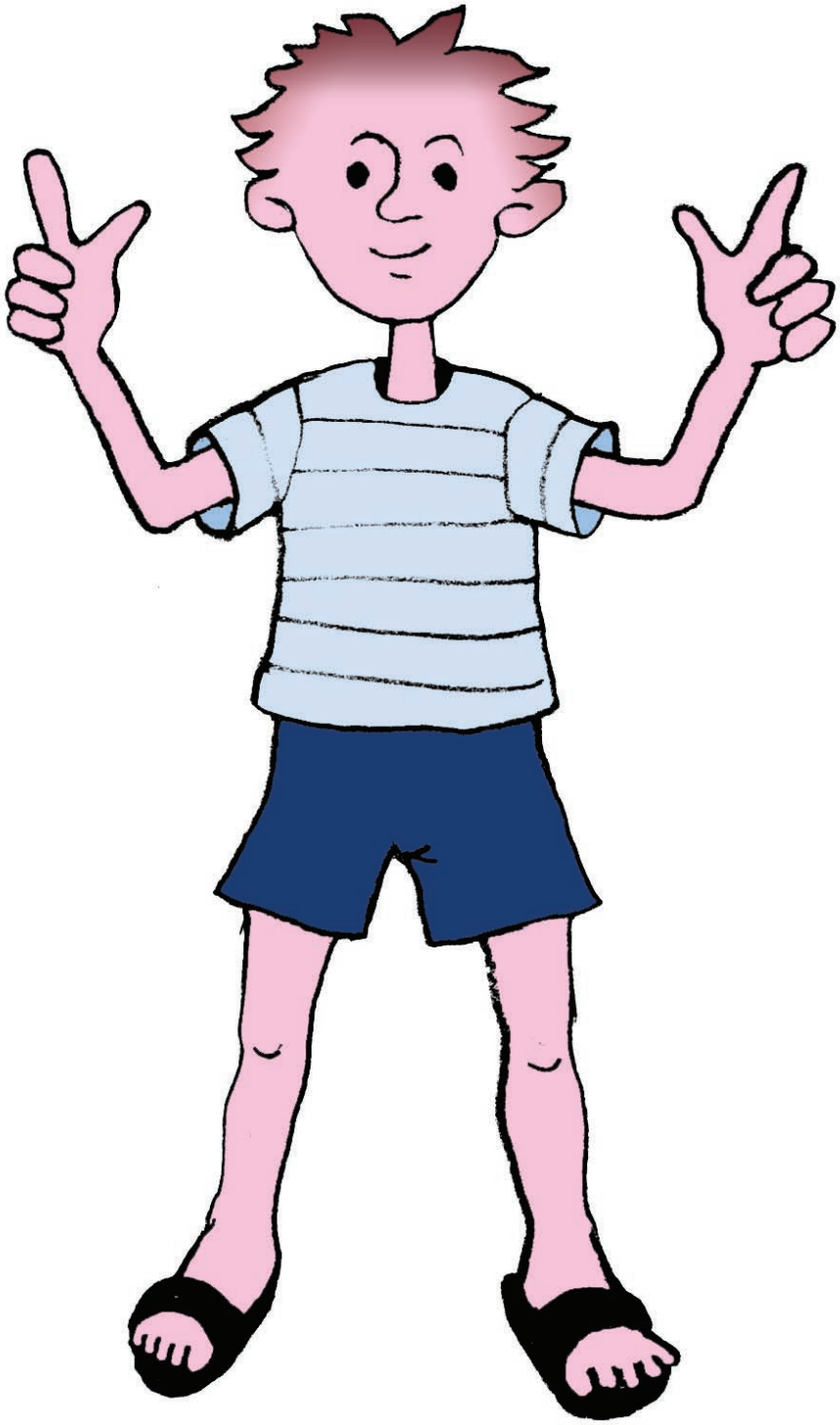

Az előbbi feladat számai közül karikázd be kékkel a páratlanokat!

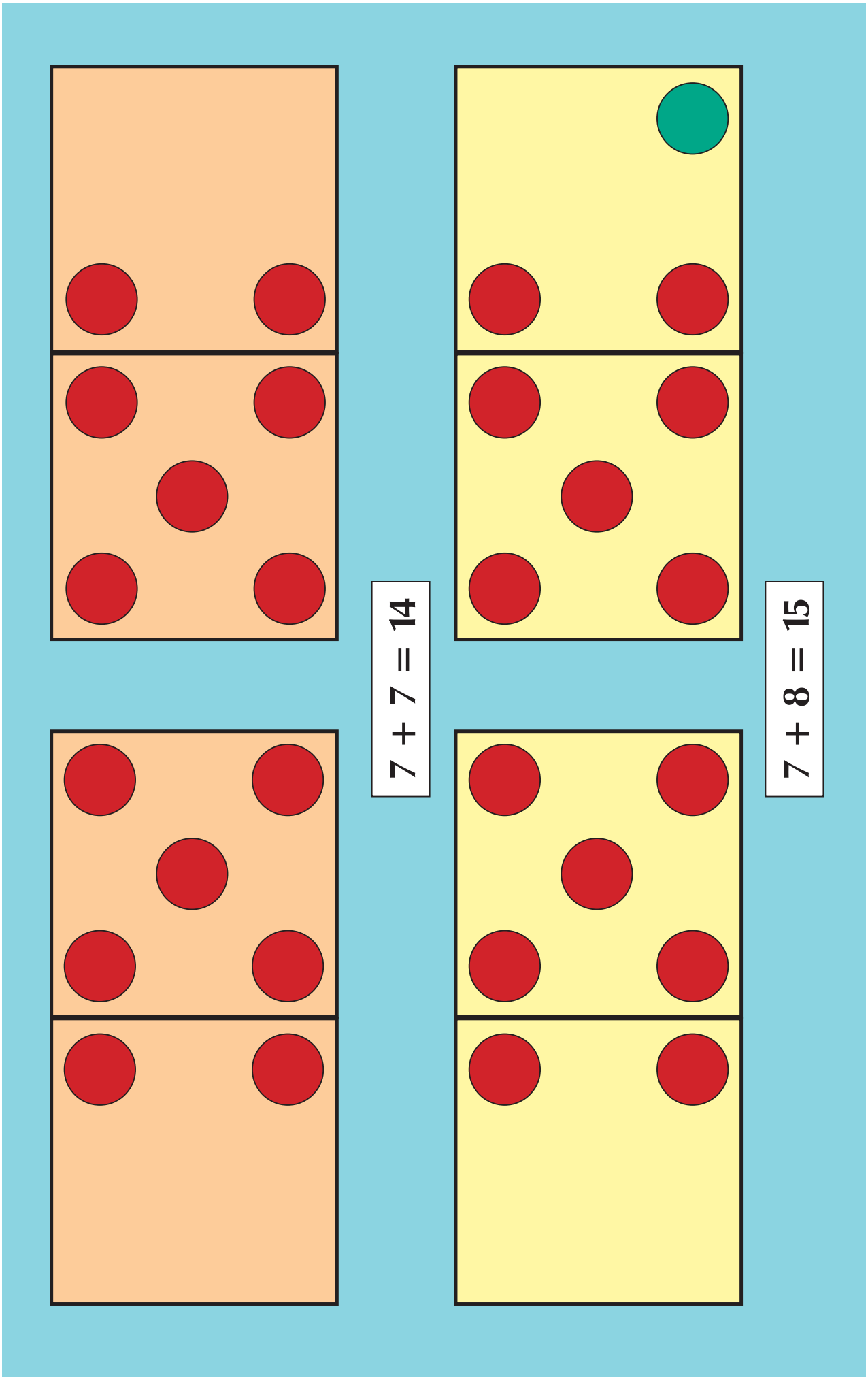

$$7 + 7 = 14$$

$$14 - 7 = 7$$

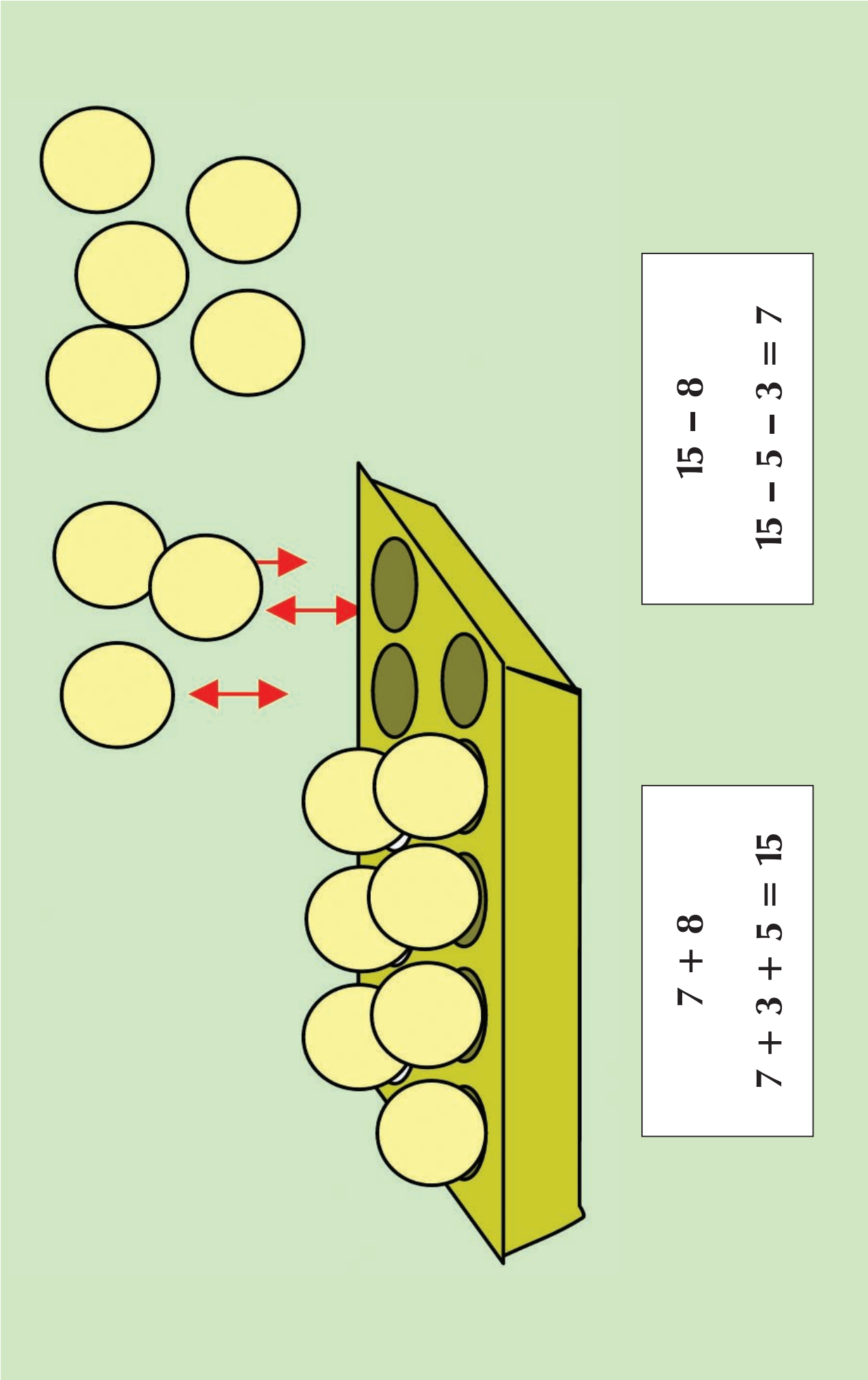

7 + 7 = 14
7 + 8 = 15

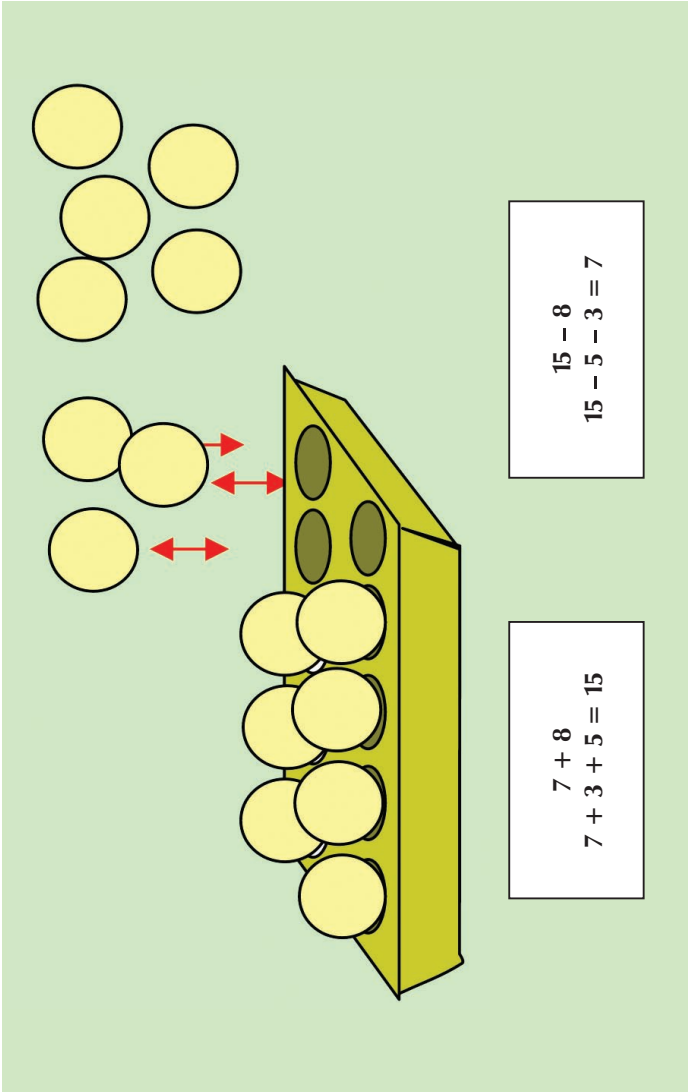

7 + 8
7 + 3 + 5 = 15
15 – 8
15 – 5 – 3 = 7

15 – 8

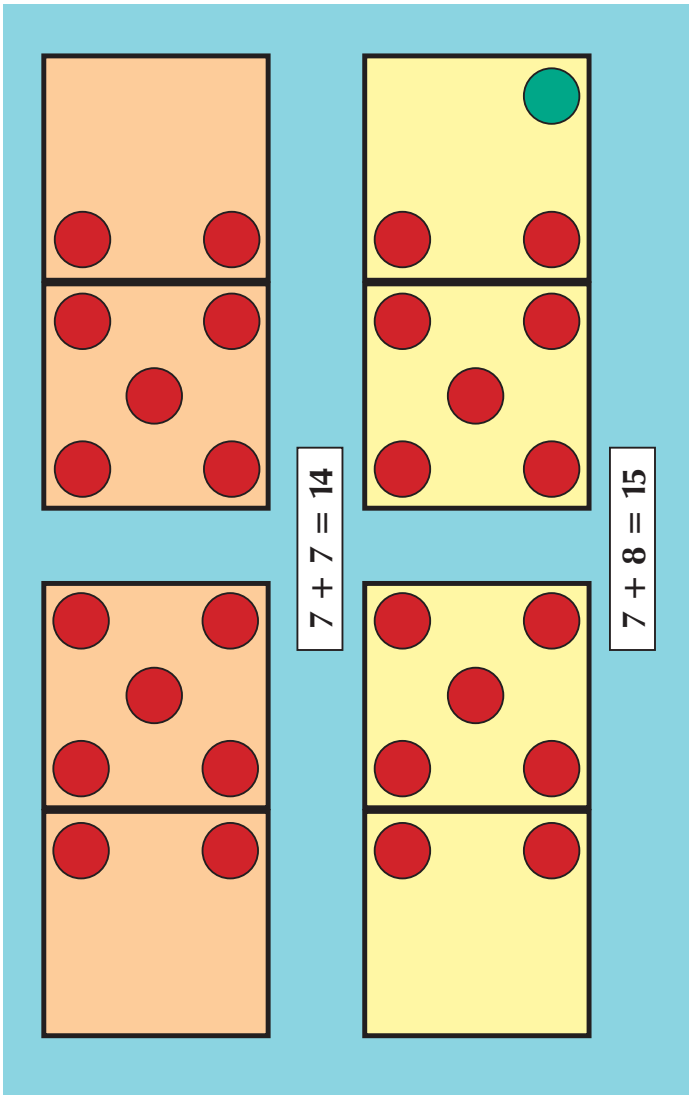

15 – 5 – 3 = 7
7 + 8
7 + 3 + 5 = 15

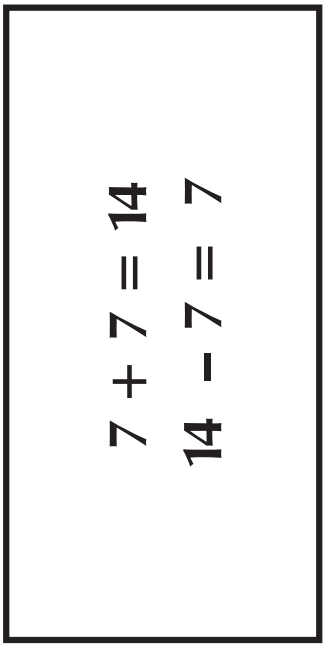

7 + 7 = 14
7 + 8 = 15

7 + 7 = 14
14 – 7 = 7

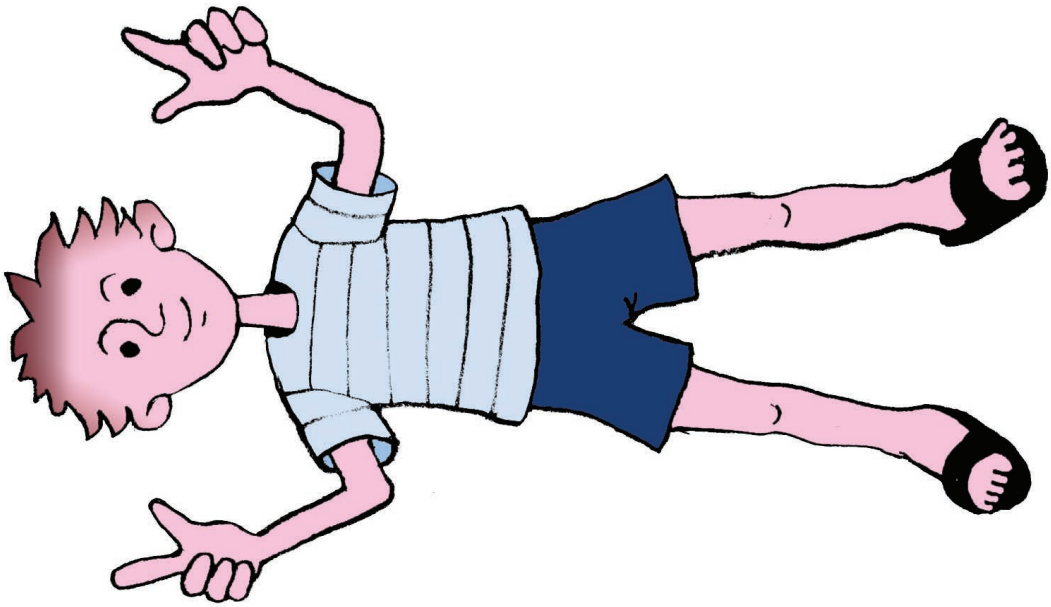

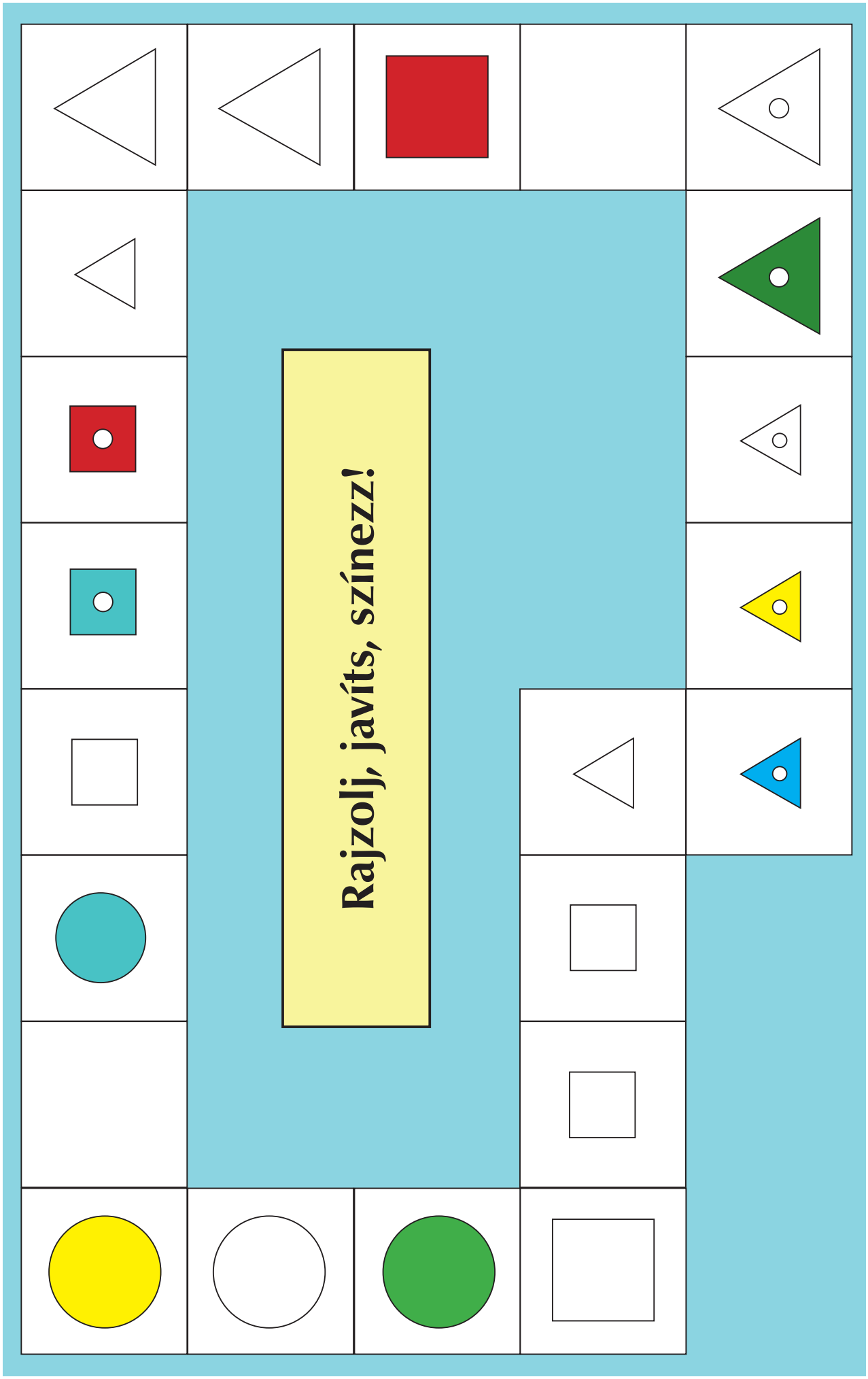
Rajzolj, javíts, színezz!

Név: .....

1. Mi változott? Írd le számtannyelven!

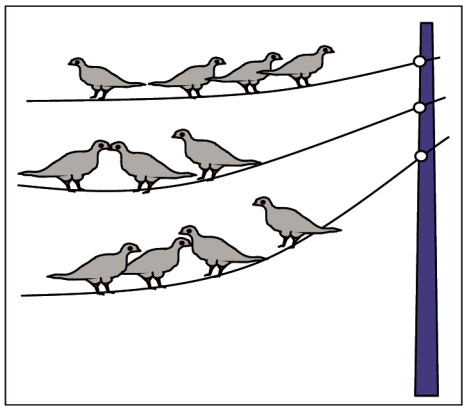

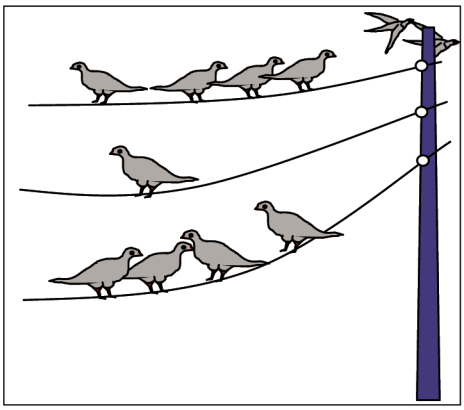

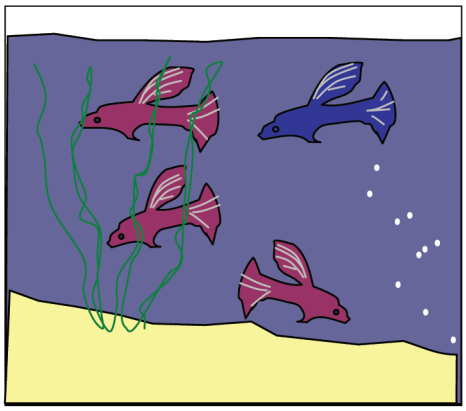

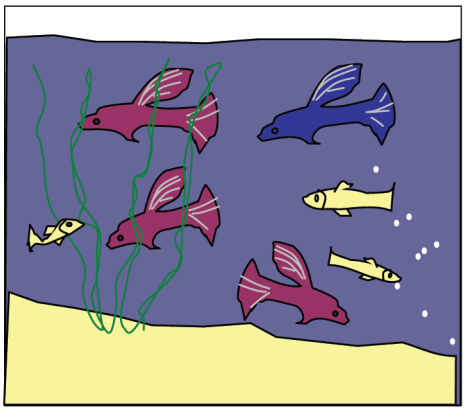

2.

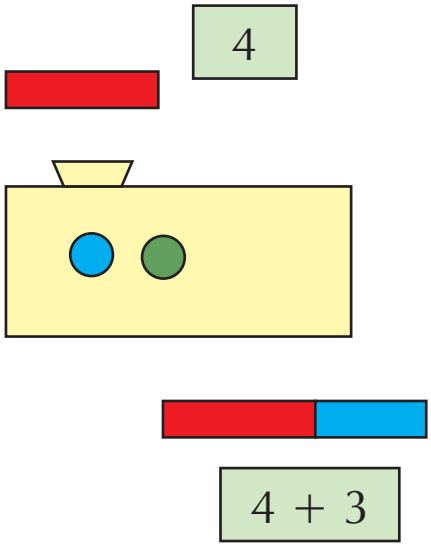

Számítsd ki! Ellenőrizd!

1	3	–	2	=								9	+	5	=		
	8	+	6	=								7	+	7	=		
	5	+	7	=							1	8	–	9	=		
1	1	–	7	=							1	7	–	8	=		

4	4 + 3